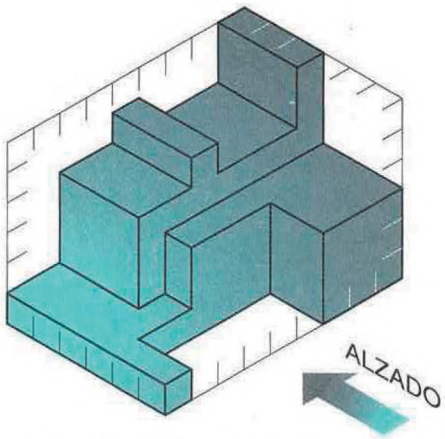

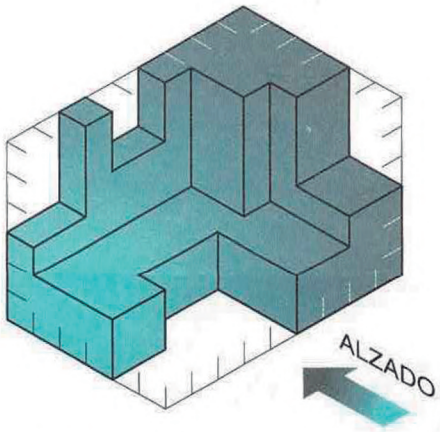

Dibujar las tres vistas de la pieza dada partiendo del alzado indicado. Acotar la pieza en las vistas.

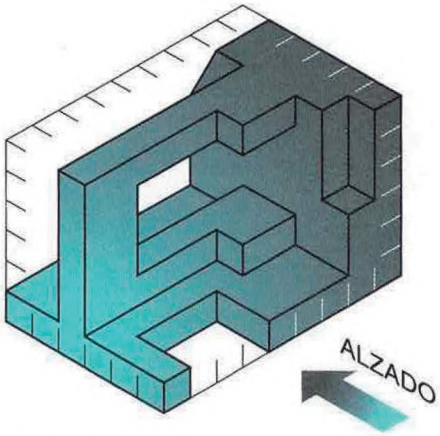

Dibujar las tres vistas de la pieza dada partiendo del alzado indicado. Acotar la pieza en las vistas.

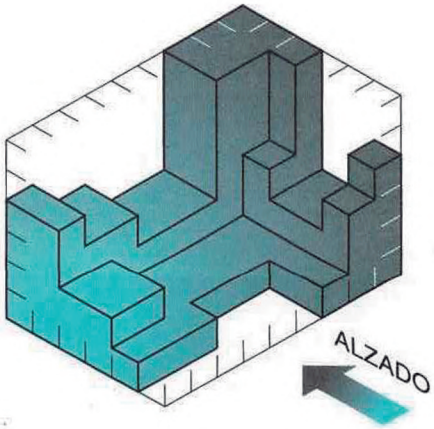

Dibujar las tres vistas de la pieza dada partiendo del alzado indicado. Acotar la pieza en las vistas.

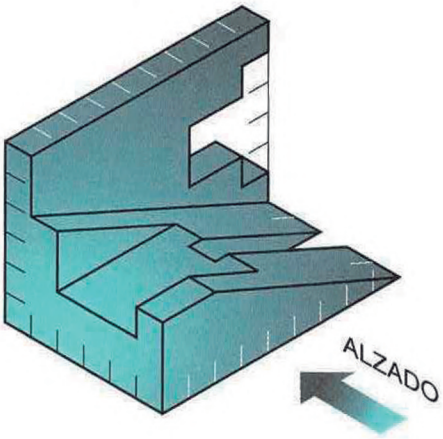

Dibujar las tres vistas de la pieza dada partiendo del alzado indicado. Acotar la pieza en las vistas.

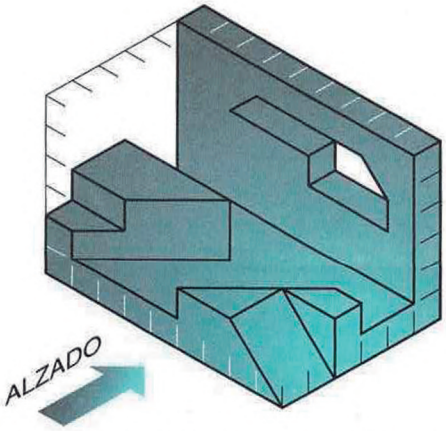

Dibujar las tres vistas de la pieza dada partiendo del alzado indicado. Acotar la pieza en las vistas.

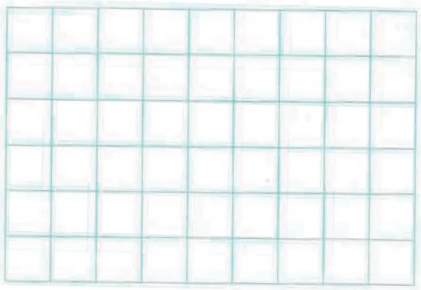

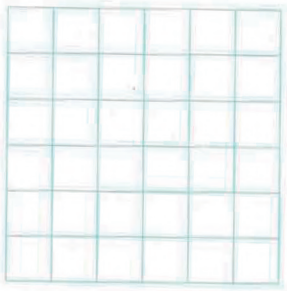

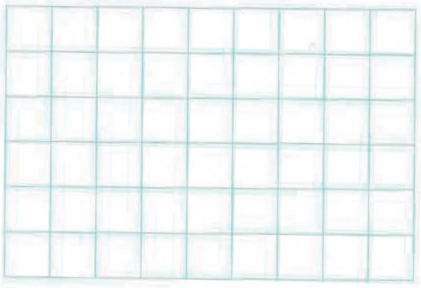

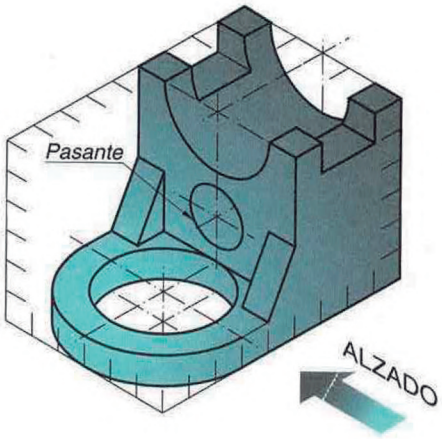

⊛ Dibujar las tres vistas de la pieza dada partiendo del alzado indicado. Acotar la pieza en las vistas.

Dibujar, en alzado, el corte total por el plano de simetría acompañado por la planta y el perfil. Acotar.

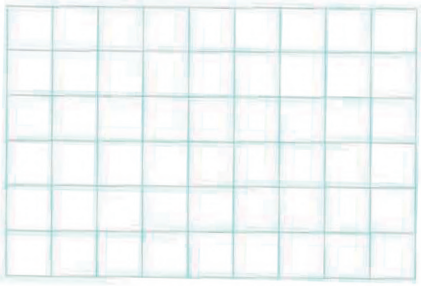

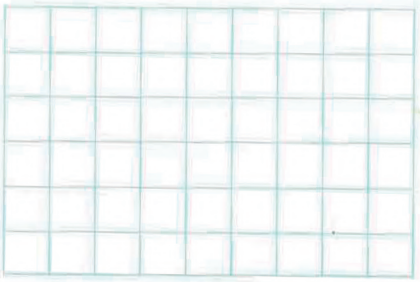

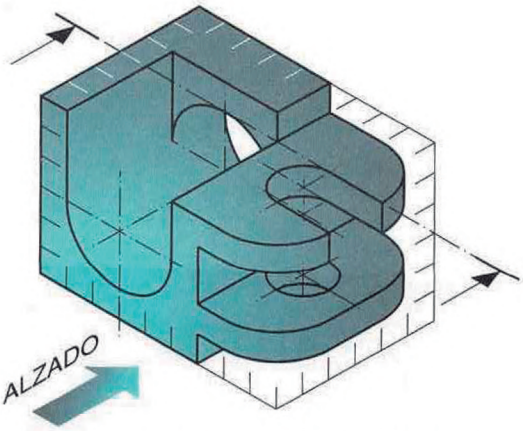

Dibujar, en alzado, el corte total indicado y la planta. Acotar.

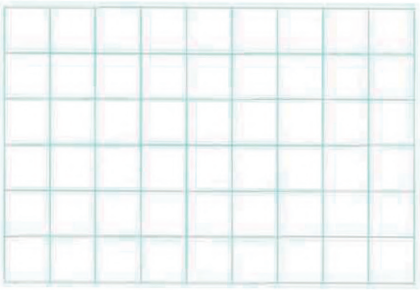

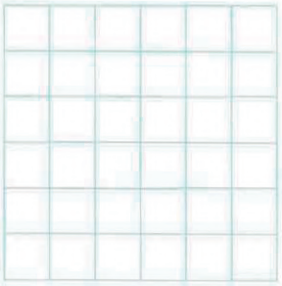

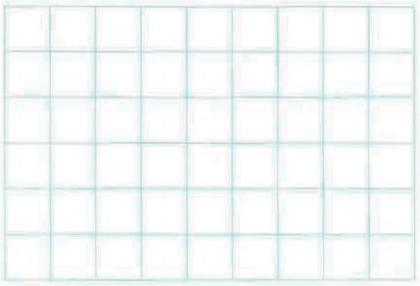

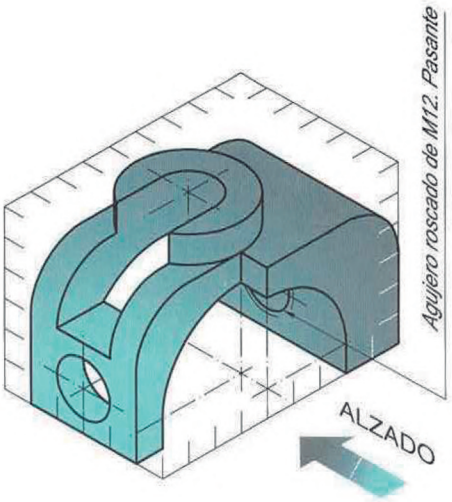

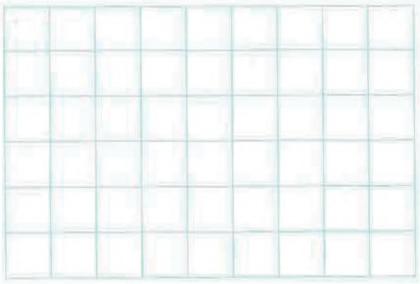

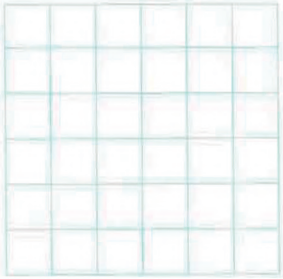

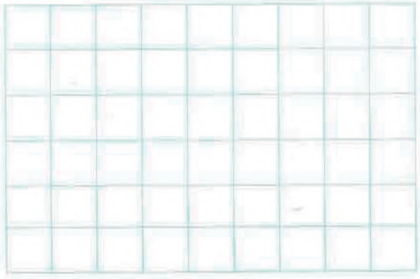

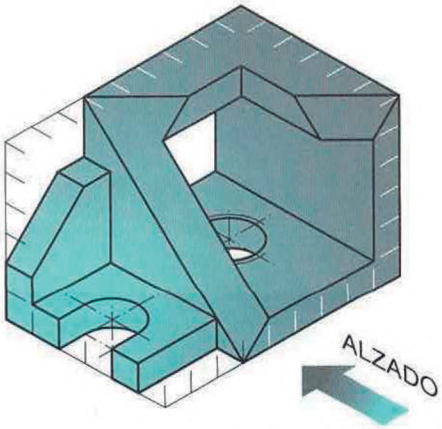

Dibujar, en alzado, el corte total por el plano de simetría acompañado por la planta y el perfil. Acotar.

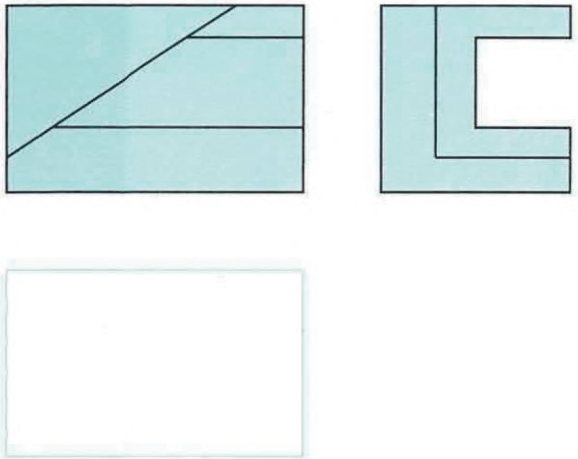

⊛⊛ Dibujar las tres vistas de la pieza dada partiendo del alzado indicado. Efectuar un corte local para ver el agujero roscado de M14. Acotar.

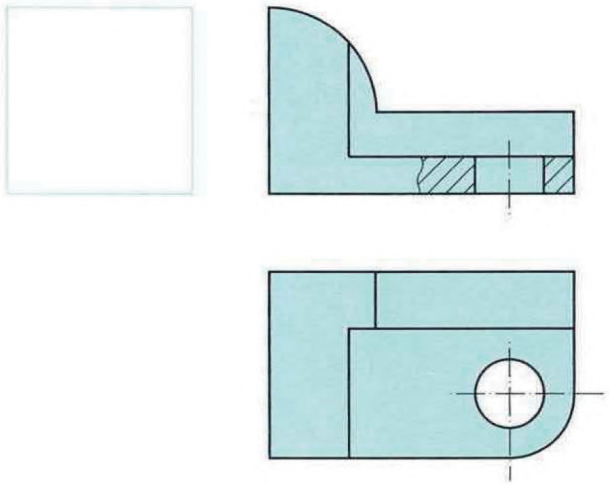

Dibujar, con líneas ocultas si las hubiera, la planta de la pieza, limitada por planos, de la que se conocen el alzado y el perfil.

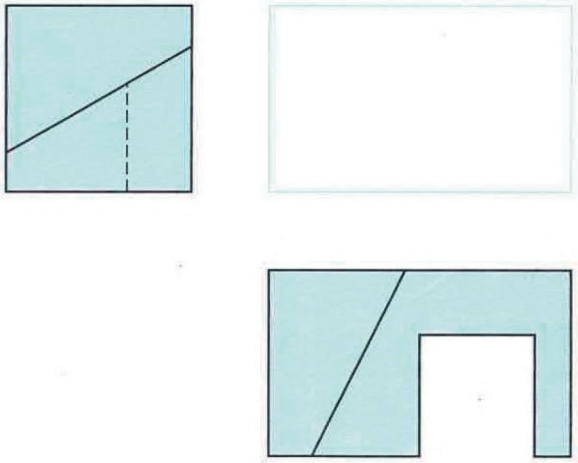

Dibujar, con líneas ocultas si las hubiera, el perfil derecho de la pieza, de la que se conocen el alzado y la planta.

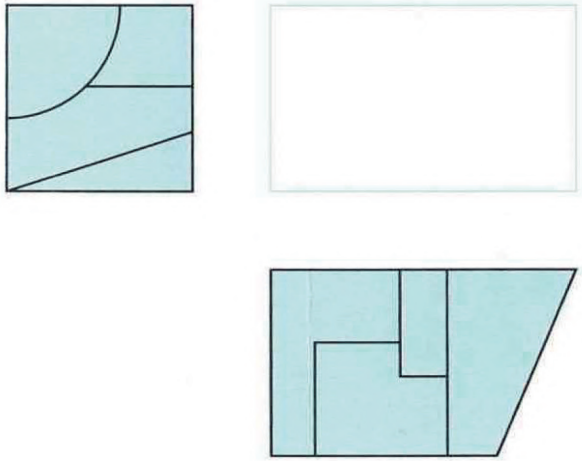

⊛ Dibujar, con líneas ocultas si las hubiera, el alzado de la pieza, limitada por planos, de la que se conocen la planta y el perfil.

⊛⊛ Dibujar, con líneas ocultas si las hubiera, el alzado de la pieza, de la que se conocen la planta y el perfil.

DOVELA academia